ESCOLA MUNICIPAL LAURO LUIZ
Ensino Fundamental - Anos Iniciais
RUA 13 de Maio, Nº 311 Fone:(45) 3233-1222
CAMPO BONITO CEP: 85.450-000 PARANÁ

SALA DE RECURSO - TURMA B – ATIVIDADES REMOTAS DE 14/06 A 27/06

ALUNO(A):_____

PROFESSORA: PAMELA FICAGNA

1-

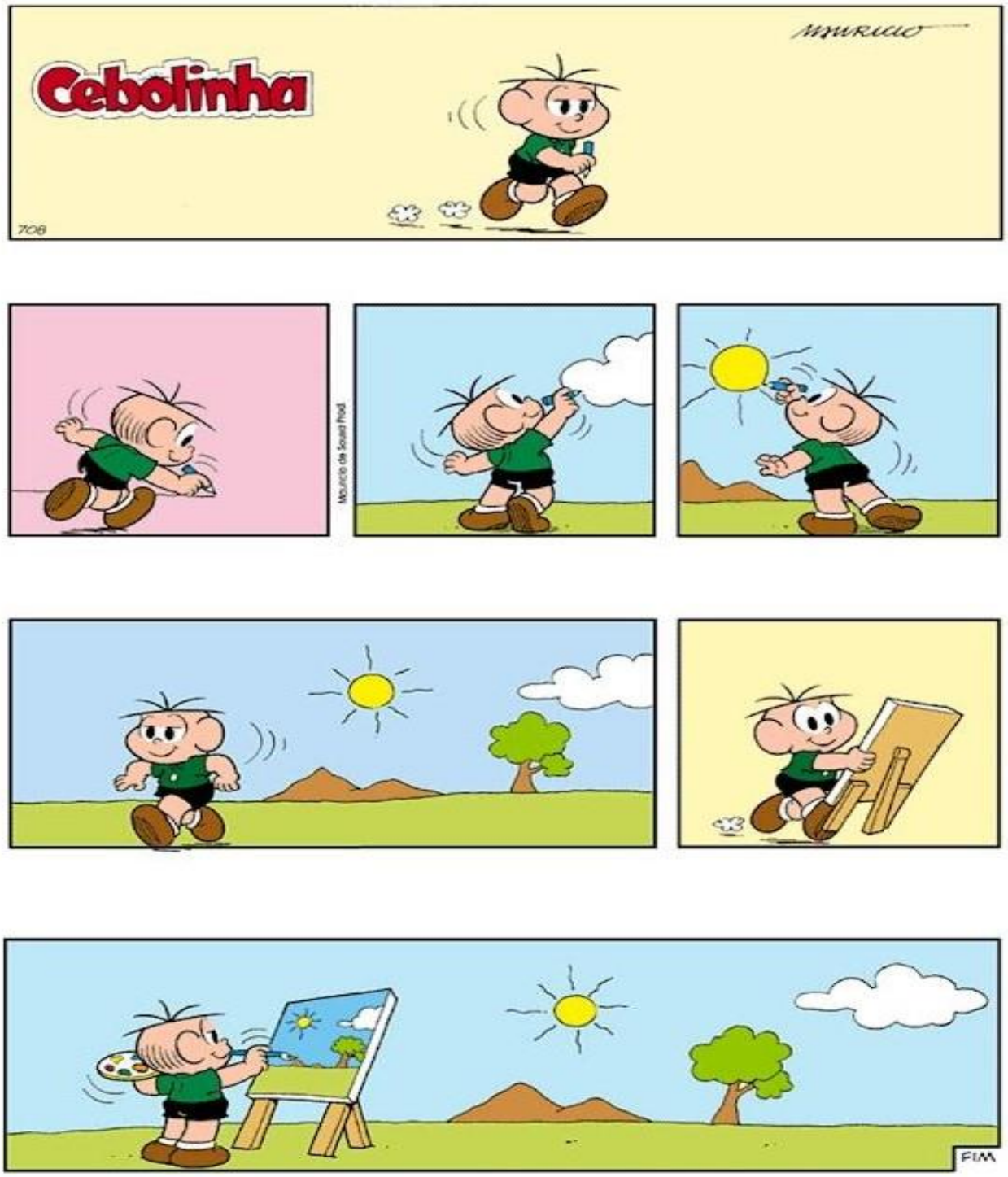

NAS HISTÓRIAS EM QUADRINHOS, AS IMAGENS NOS AJUDAM A COMPREENDER O TEXTO. DESSE MODO, OBSERVE AS IMAGENS E CRIE UMA HISTÓRIA. NÃO SE ESQUEÇA DE DAR UM TÍTULO PARA SEU TEXTO.

ALUNO(A):_____

PROFESSORA: PAMELA FICAGNA

1-

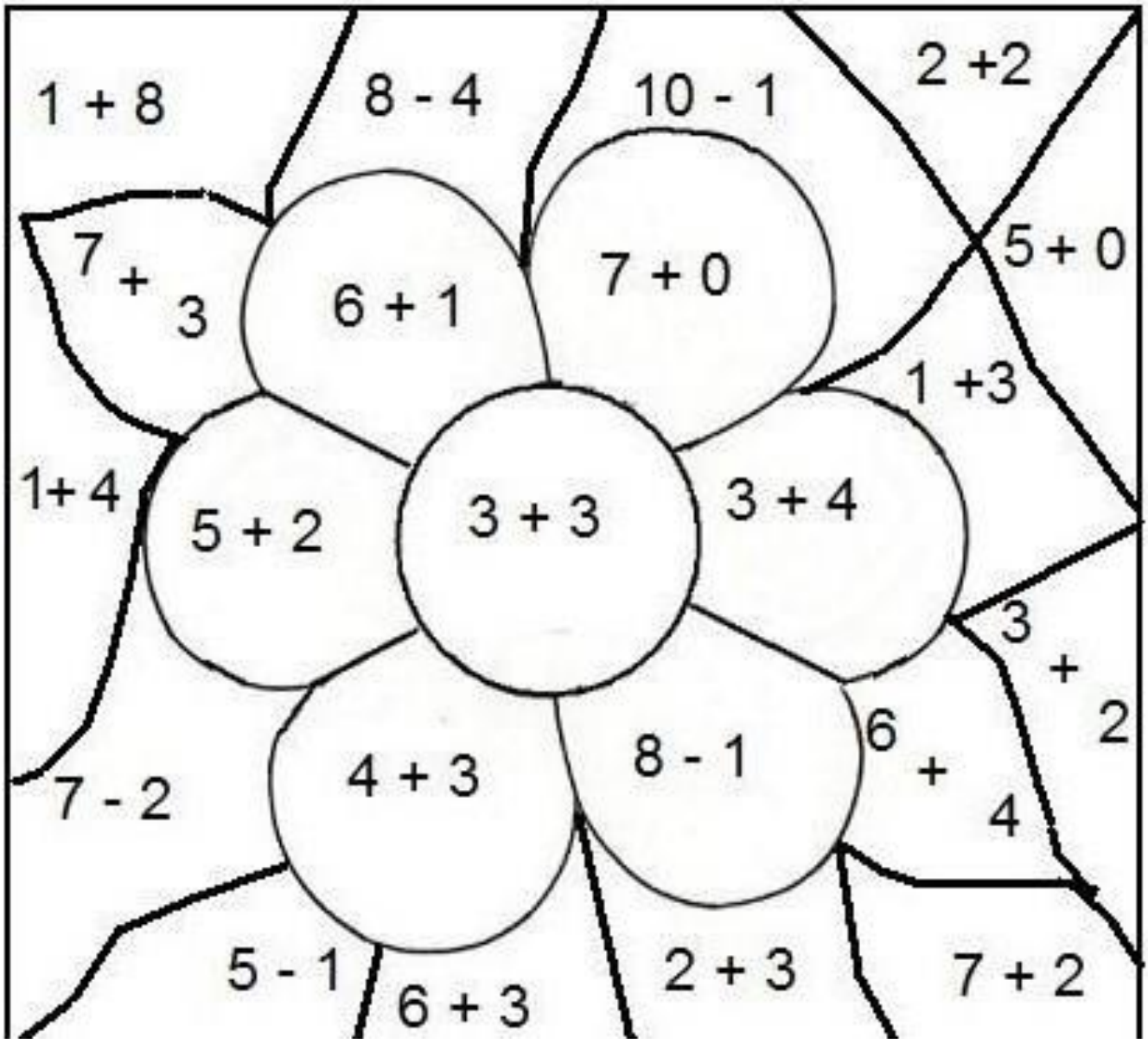

MONTE AS CONTAS NO QUADRO ABAIXO, RESOLVA, DEPOIS PINTE O DESENHO DA COR DO RESULTADO QUE ESTA NA TABELA.

AMARELO = 6	AZUL = 4
VERMELHO = 7	MARROM = 5
VERDE = 10	ROSA = 9

FAÇA AS CONTAS AQUI:

ESCOLA MUNICIPAL LAURO LUIZ
Ensino Fundamental - Anos Iniciais
RUA 13 de Maio, Nº 311 Fone:(45) 3233-1222
CAMPO BONITO CEP: 85.450-000 PARANÁ

SALA DE RECURSO - TURMA B- ATIVIDADES REMOTAS DE 14/06 A 27/06

ALUNO(A):_____

PROFESSORA: PAMELA FICAGNA

1-

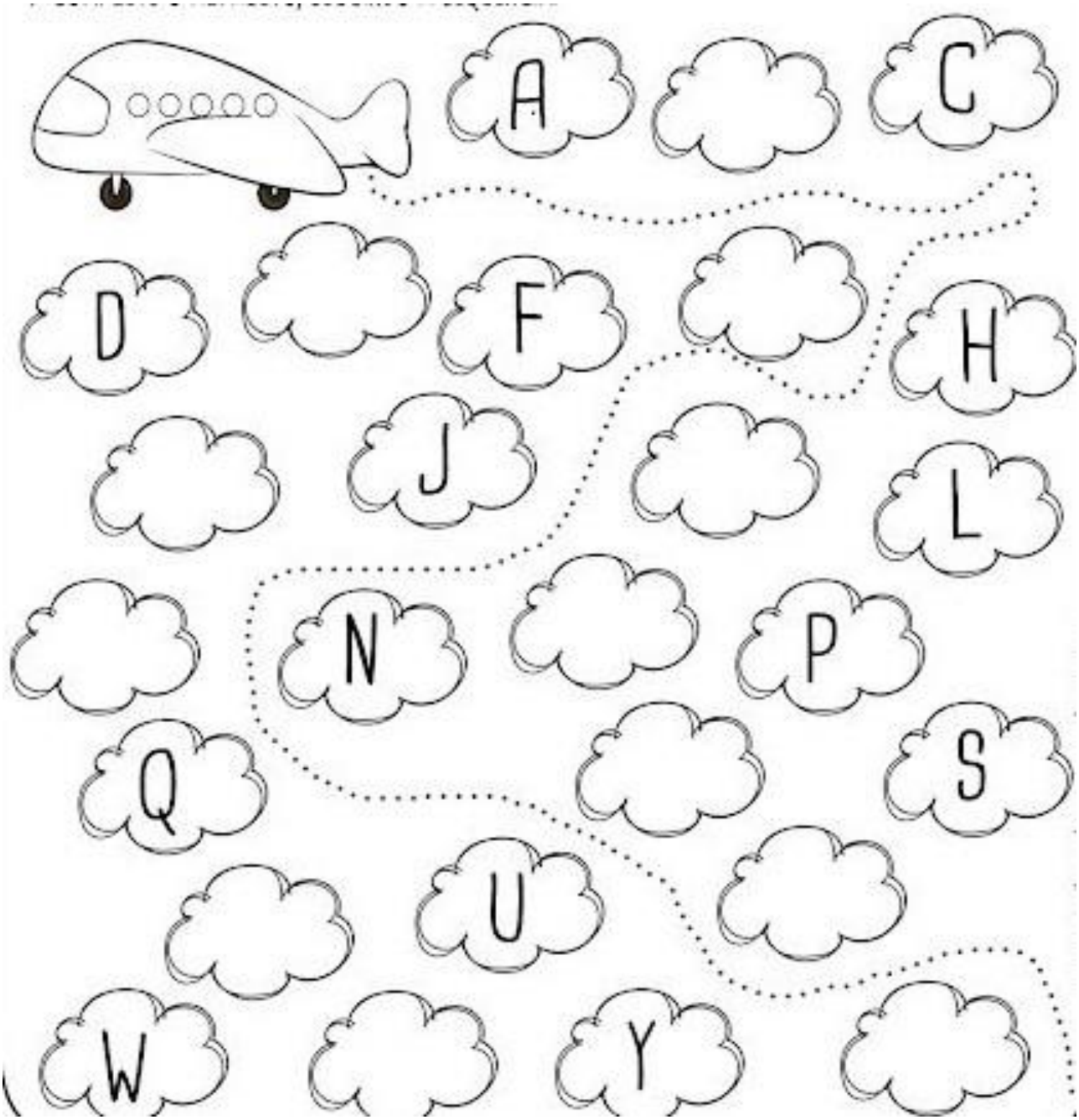

COMPLETE O ALFABETO SEGUINDO A SEQUÊNCIA:

2-

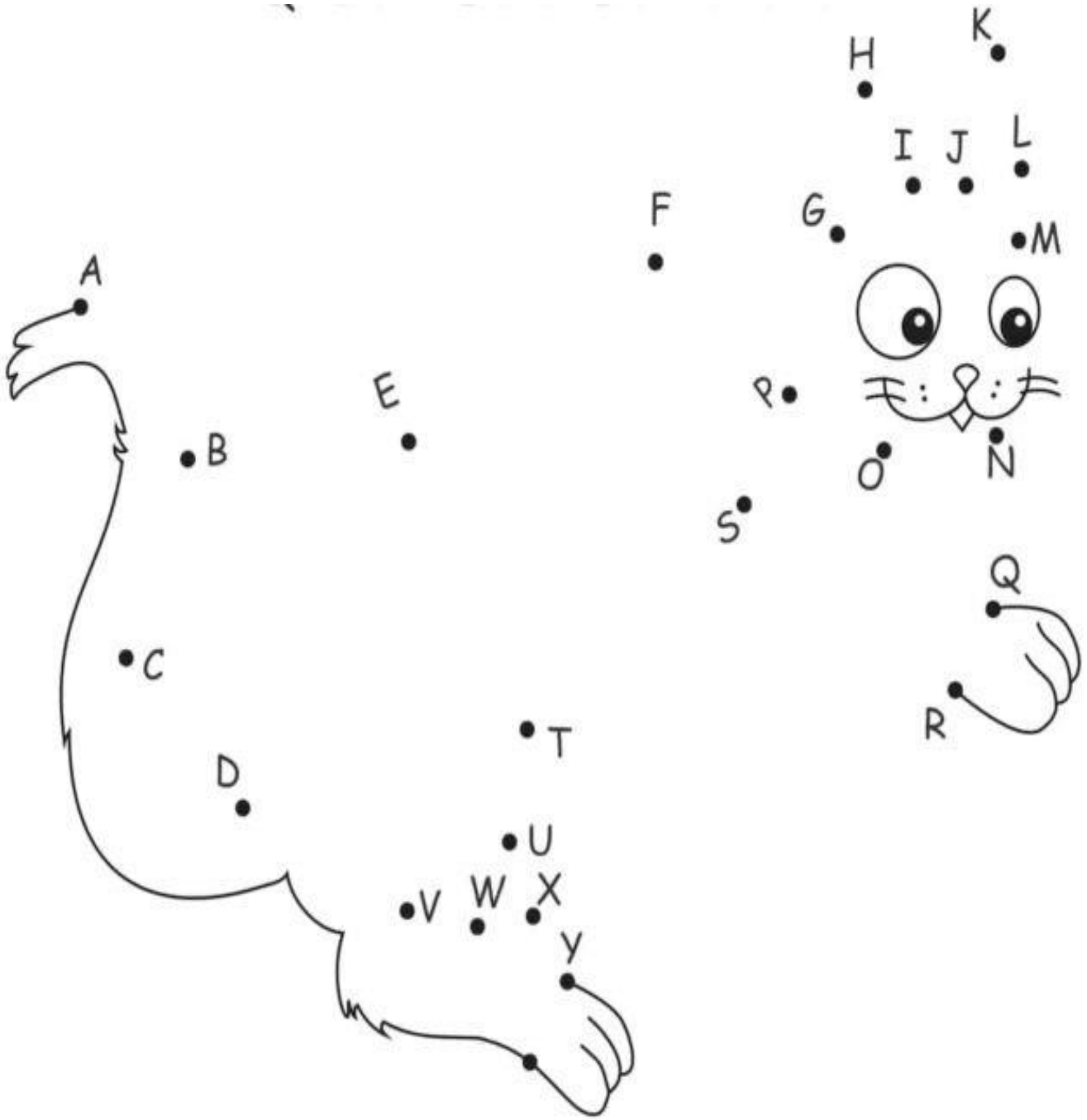

LIGUE AS LETRAS EM ORDEM ALFABÉTICA. O QUE VOCÊ VAI ENCONTRAR?

PINTE O NOME DO ANIMAL ENCONTRADO.

PEIXE	GATO	CACHORRO

3-

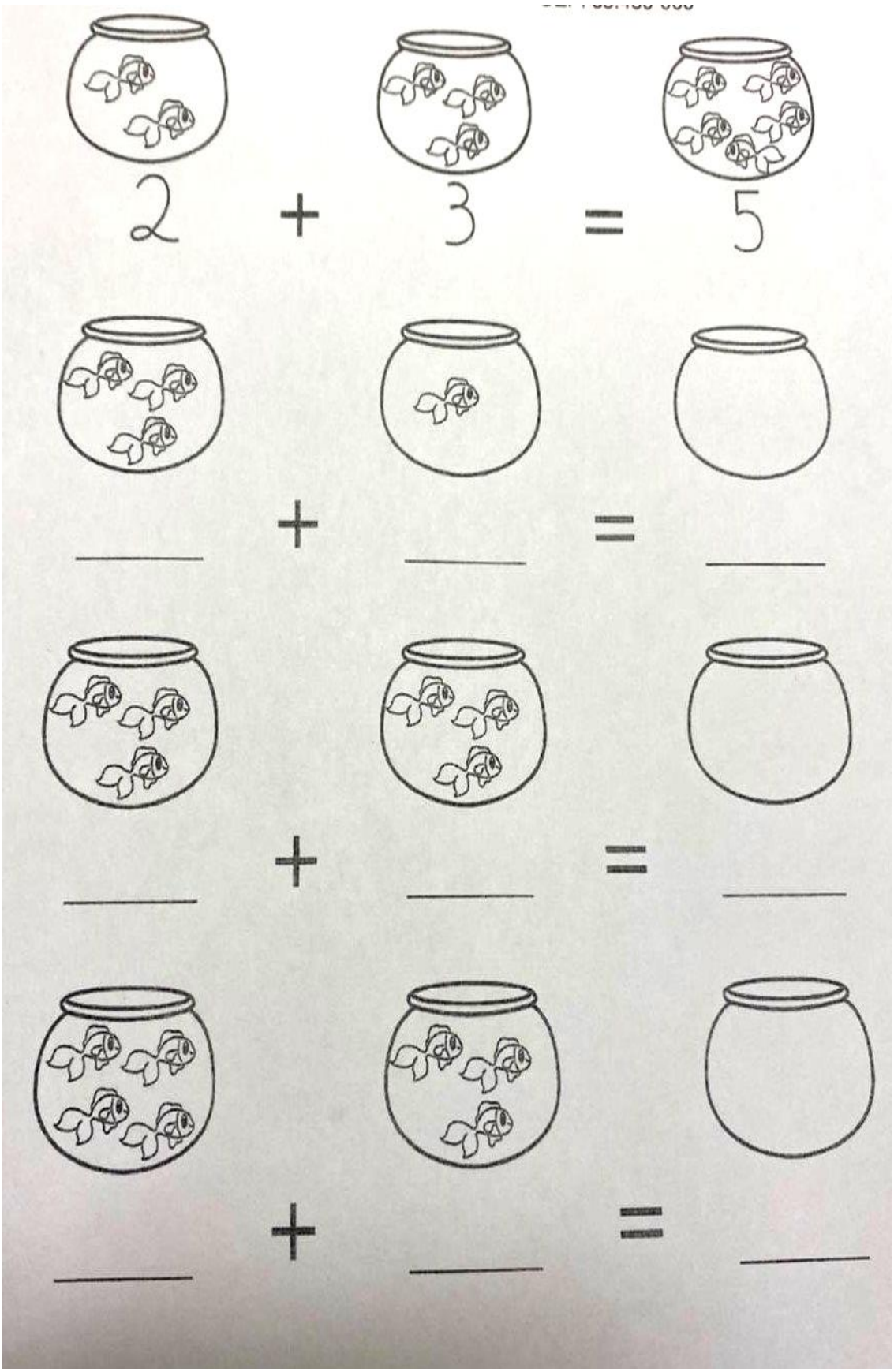

CONTE QUANTOS PEIXES Á EM CADA ÁQUARIO, COMO NO EXEMPLO E DEPOIS REALIZE A SOMA.